MASSE	Séquence 2	Séance 2
GS	TRACE ÉCRITE	

	Quel est l'objet le plus lourd ?
	La boule de pétanque est plus lourde que le ballon.
	Il faut se méfier de la taille des objets. Ce n'est pas parce qu'un objet est plus gros qu'il est plus lourd.

	La boule de pétanque est plus lourde que la boule en aluminium.
	Il faut se méfier de la forme et de la taille des objets. Ce n'est pas parce que deux objets ont la même taille et la même forme qu'ils ont la même masse. Cela dépend de la matière. **Le fer, c'est lourd.** **La mousse, c'est léger.**